中学校１年生　＊単元確認テスト＊　３学期①		立体の表面積と体積	
組　　番	名 前		/10

1　次の文章の（　　）の中に、下の［　　］からあてはまる言葉を選び、文章を完成させなさい。（１点×３）

立体のすべての面の面積の和を（　　）という。また、側面全体の面積を（　　）、１つの底面の面積を（　　）という。

［表面積　体積　底面積　高さ　側面積］

2　次の立体について、表面積と体積をそれぞれ求めなさい。（１点×４）

(1) 三角柱

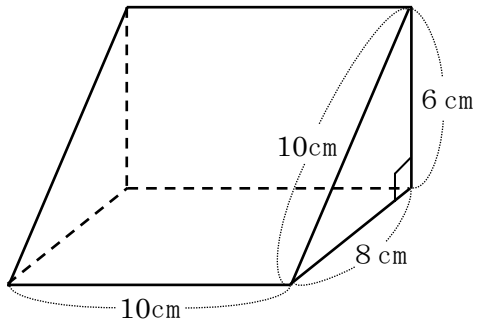

表面積　　cm²

体　積　　cm³

(2) 円柱

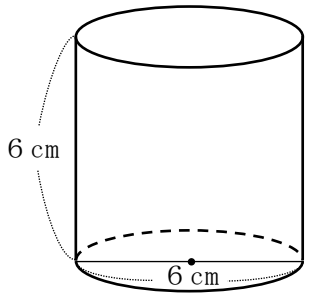

表面積　　cm²

体　積　　cm³

3　次の問いに答えなさい。（１点×３）

(1)

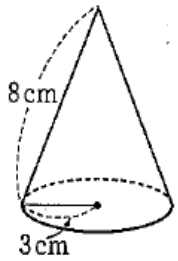

底面の半径が３cm、母線の長さが８cm の円錐の側面積を求めなさい。

　　cm²

(2)

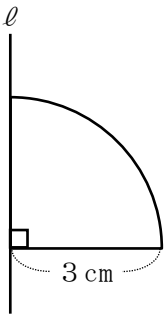

右の図のようなおうぎ形を、直線ℓを軸として１回転させてできる立体の表面積と体積をそれぞれ求めなさい。

表面積　　cm²　　体積　　cm³

中学校１年生　＊単元確認テスト＊　３学期②		データの活用	
組　　番	名 前		/10

1　次の文章の（　　）の中に、下の［　　］からあてはまる言葉を選び、文章を完成させなさい。（１点×３）

資料を整理するために用いる区間を（　　）、それぞれの階級に入っている資料の個数をその階級の（　　）という。また、資料をいくつかの階級に分け、階級ごとにその度数を示して、分布の様子を分かりやすくした表を（　　）という。

［　範囲　　度数　　階級　　個数　　度数分布表　］

2　下の資料は、１５人で行ったゲームの得点を表したものである。次の問いに答えなさい。（１点×３）

１，１，１，２，２，２，２，３，３，５，６，７，７，８，10（単位は点）

(1) 平均値を求めなさい。　　点

(2) 最頻値を求めなさい。　　点

(3) 中央値を求めなさい。　　点

3　右の表は、太郎さんのクラス４０人のある日の家庭学習時間を度数分布表にまとめたものである。平均値は６４分で、太郎さんの学習時間は６０分であった。次の問いに答えなさい。（１点×４）

階級(分) 以上　未満	度数 (人)	累積度数 (人)
0～ 20	3	3
20～ 40	(　　)	１３
40～ 60	１２	２５
60～ 80	1	２６
80～100	3	(　　)
100～120	7	３６
120～140	4	４０
計	４０	－

(1) 右の表の（　　）の中に、あてはまる数字をかきなさい。

(2) 中央値が含まれる階級は、何分以上何分未満の階級であるか答えなさい。

分以上　　分未満

(3)

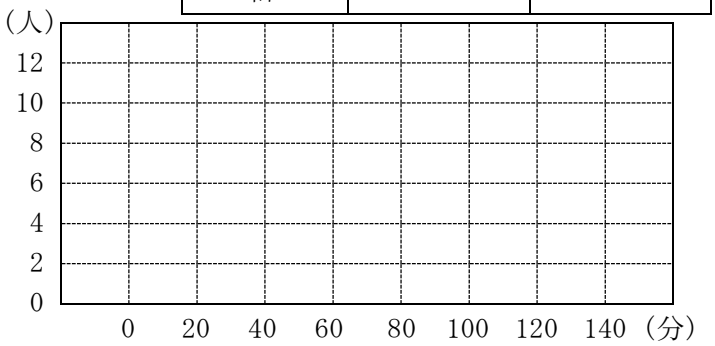

度数分布表をもとに、ヒストグラムをかきなさい。

(4) 太郎さんは、**「自分の学習時間は平均値より低いので、クラス全体でみると真ん中より学習時間が少ない」**と判断しました。この判断は正しいか、正しくないか、理由と合わせて答えなさい。